Fréquences des œufs de Pâques (J)

Nom: _____ Date: _____ Note: _____

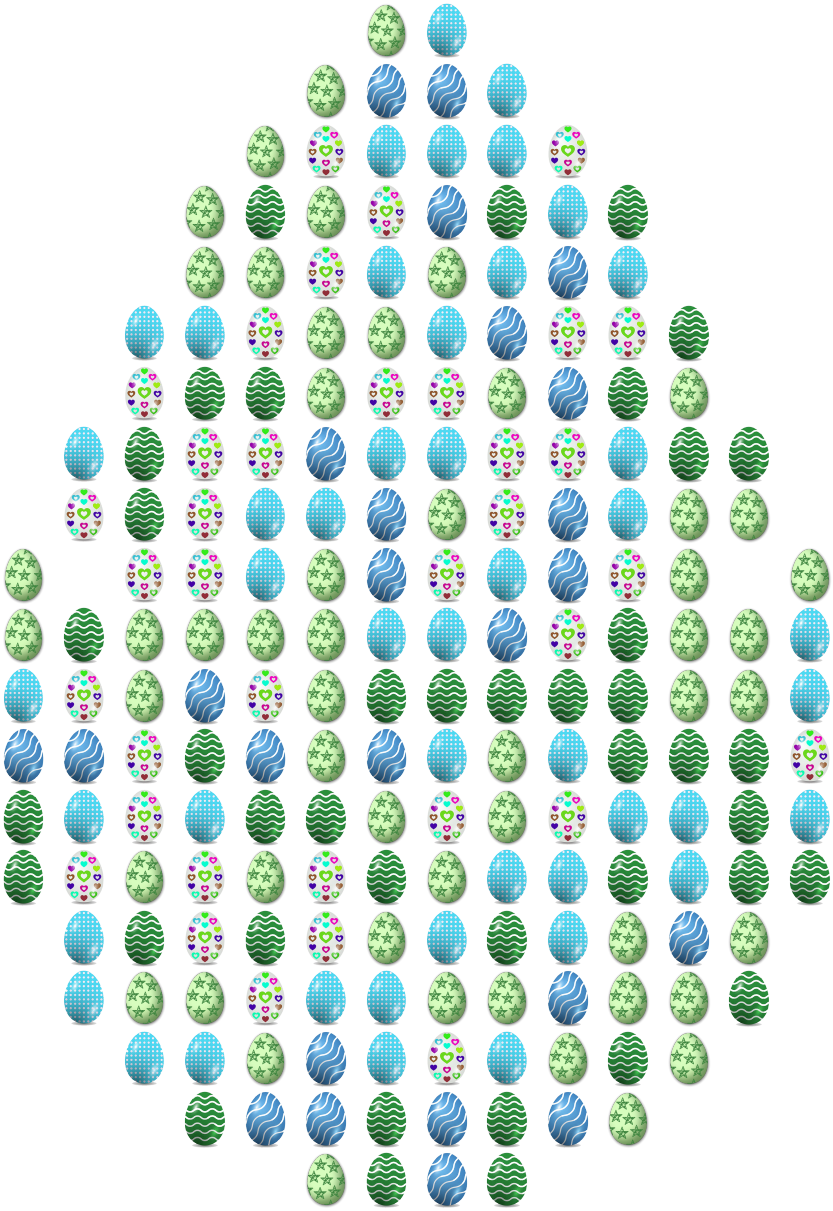

Déterminez la fréquence, la fréquence relative et le pourcentage (à une décimale près) de chaque élément.

Article	Fréquence	Fréquence relative	Pourcentage

Joyeuses Pâques de MathsLibres.com !

Fréquences des œufs de Pâques (J) Réponses

Nom: _____ Date: _____ Note: _____

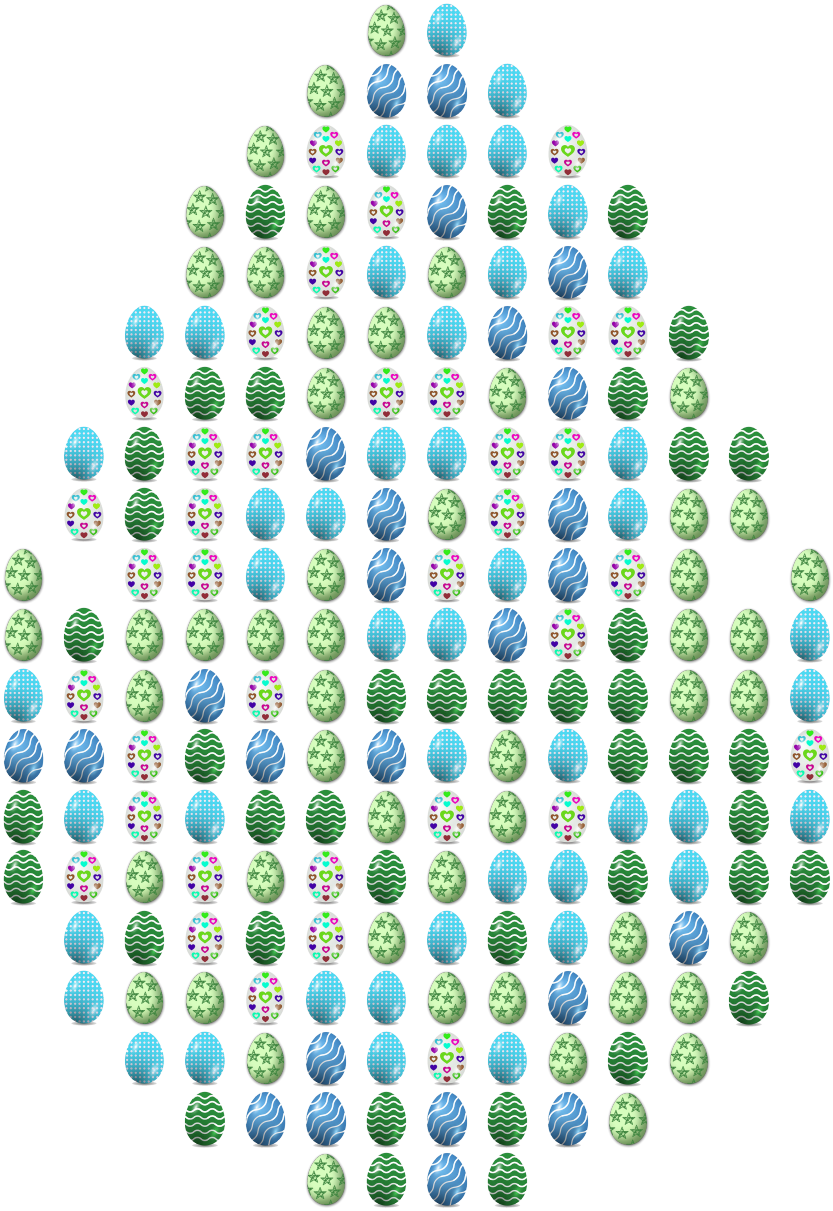

Déterminez la fréquence, la fréquence relative et le pourcentage (à une décimale près) de chaque élément.

Article	Fréquence	Fréquence relative	Pourcentage
	52	$52/200 = 13/50$	26%
	41	$41/200$	20.5%
	25	$25/200 = 1/8$	12.5%
	46	$46/200 = 23/100$	23%
	36	$36/200 = 9/50$	18%

Joyeuses Pâques de MathsLibres.com !