Fréquences des œufs de Pâques (H)

Nom: _____ Date: _____ Note: _____

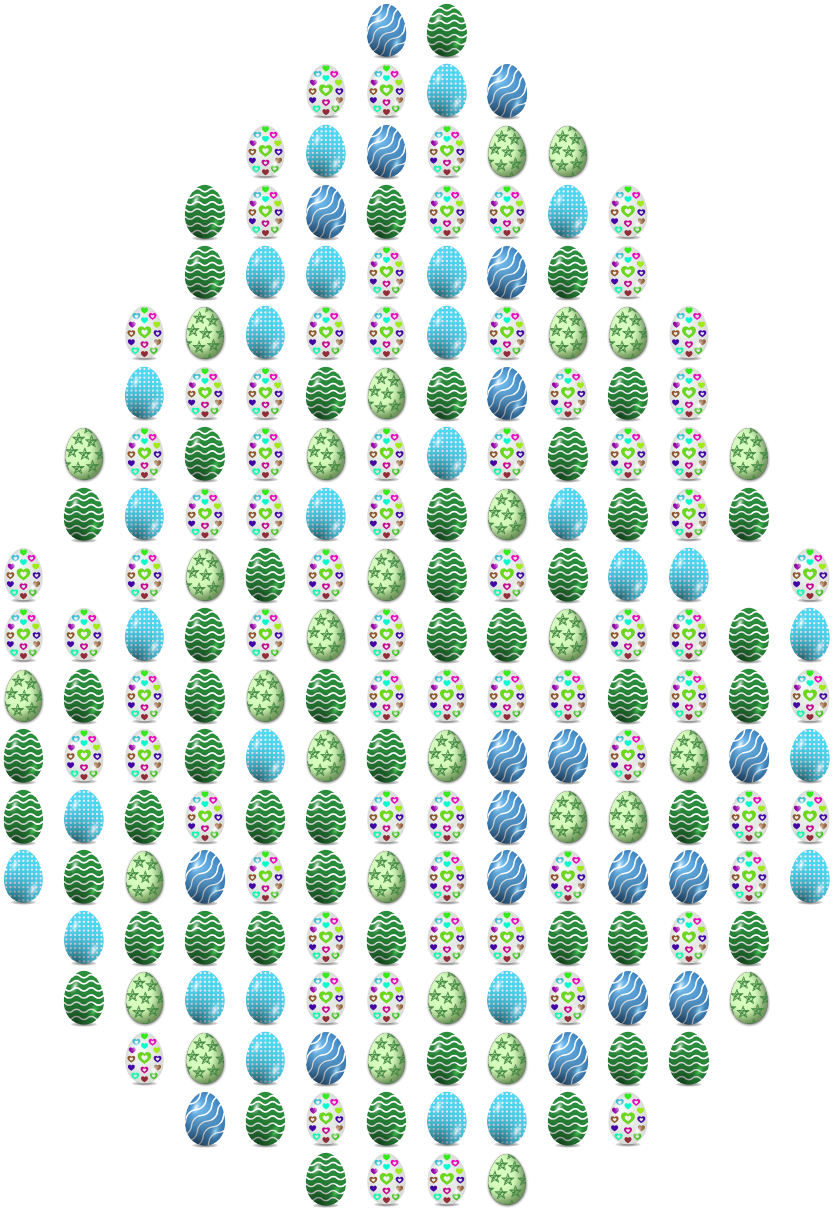

Déterminez la fréquence, la fréquence relative et le pourcentage (à une décimale près) de chaque élément.

Article	Fréquence	Fréquence relative	Pourcentage

Joyeuses Pâques de MathsLibres.com !

Fréquences des œufs de Pâques (H) Réponses

Nom: _____ Date: _____ Note: _____

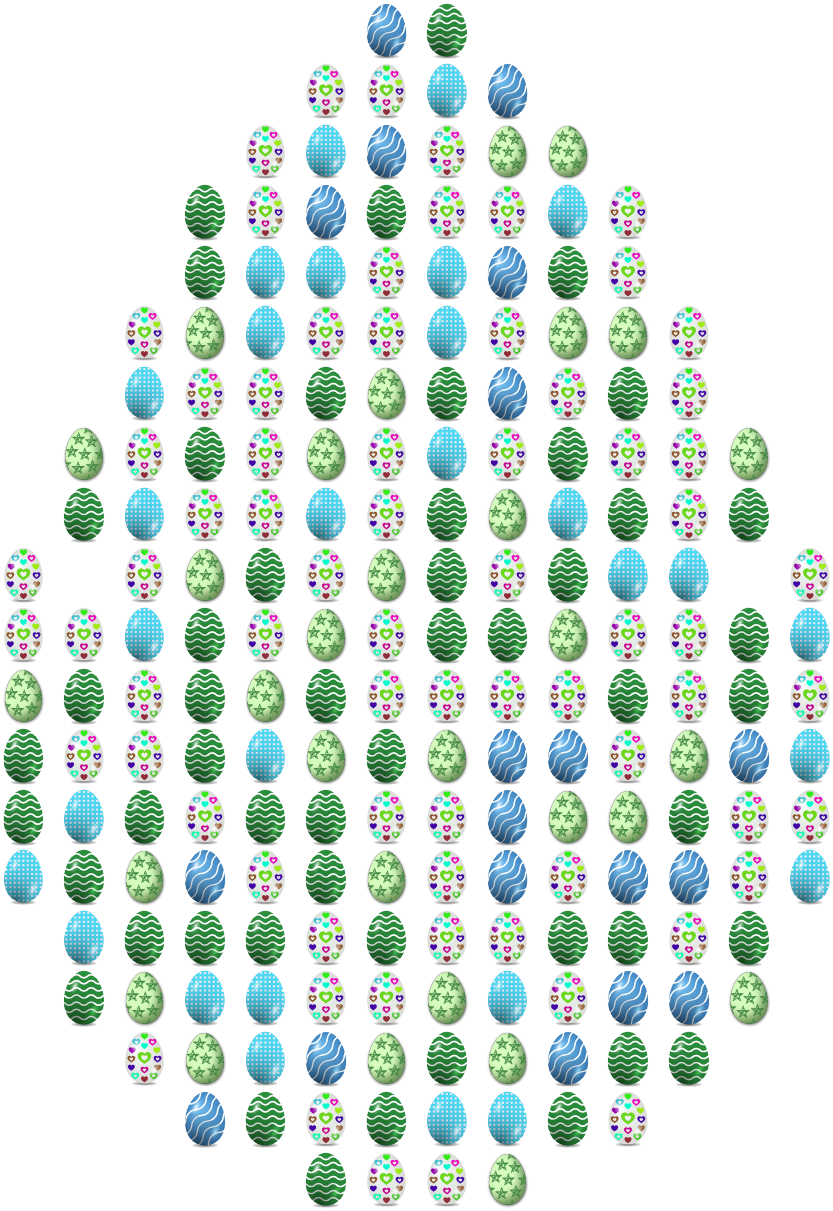

Déterminez la fréquence, la fréquence relative et le pourcentage (à une décimale près) de chaque élément.

Article	Fréquence	Fréquence relative	Pourcentage
	30	$30/200 = 3/20$	15%
	51	$51/200$	25.5%
	19	$19/200$	9.5%
	29	$29/200$	14.5%
	71	$71/200$	35.5%

Joyeuses Pâques de MathsLibres.com !