Fréquences des œufs de Pâques (C)

Nom: _____ Date: _____ Note: _____

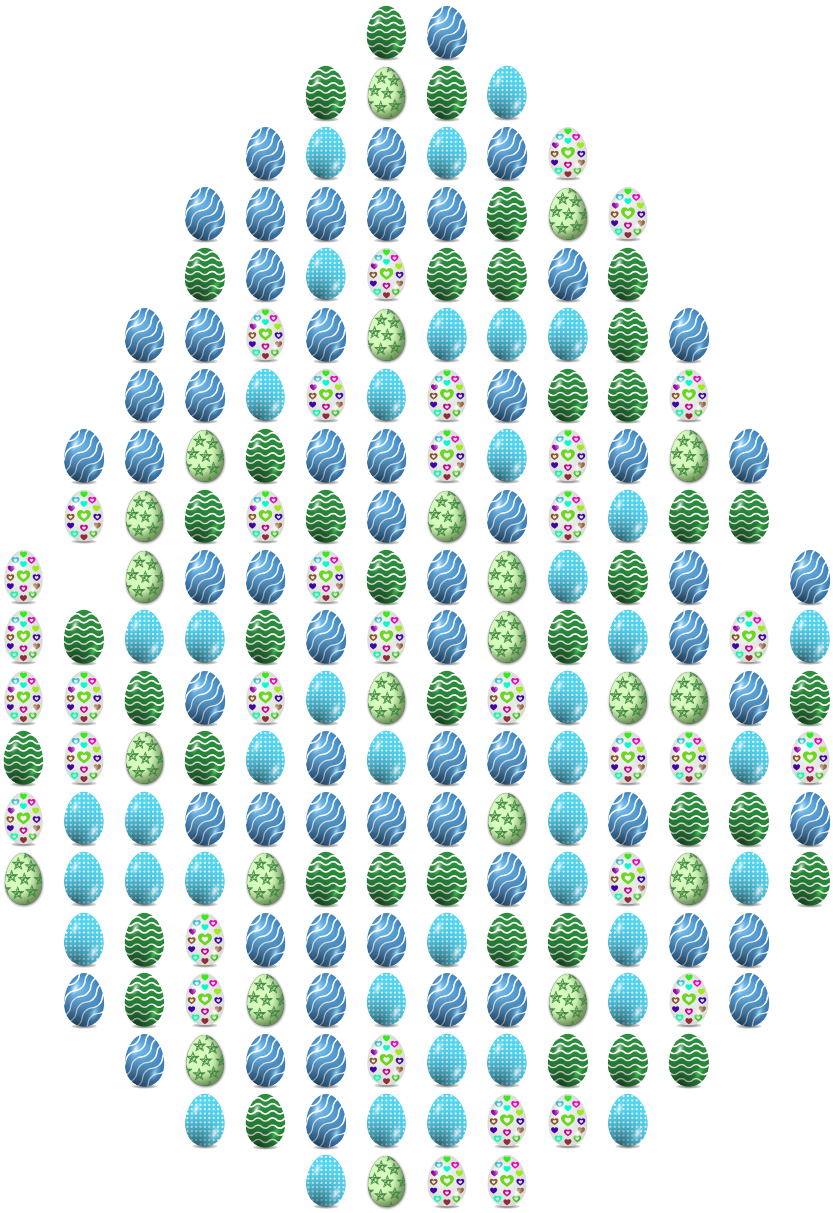

Déterminez la fréquence, la fréquence relative et le pourcentage (à une décimale près) de chaque élément.

Article	Fréquence	Fréquence relative	Pourcentage

Joyeuses Pâques de MathsLibres.com !

Fréquences des œufs de Pâques (C) Réponses

Nom: _____ Date: _____ Note: _____

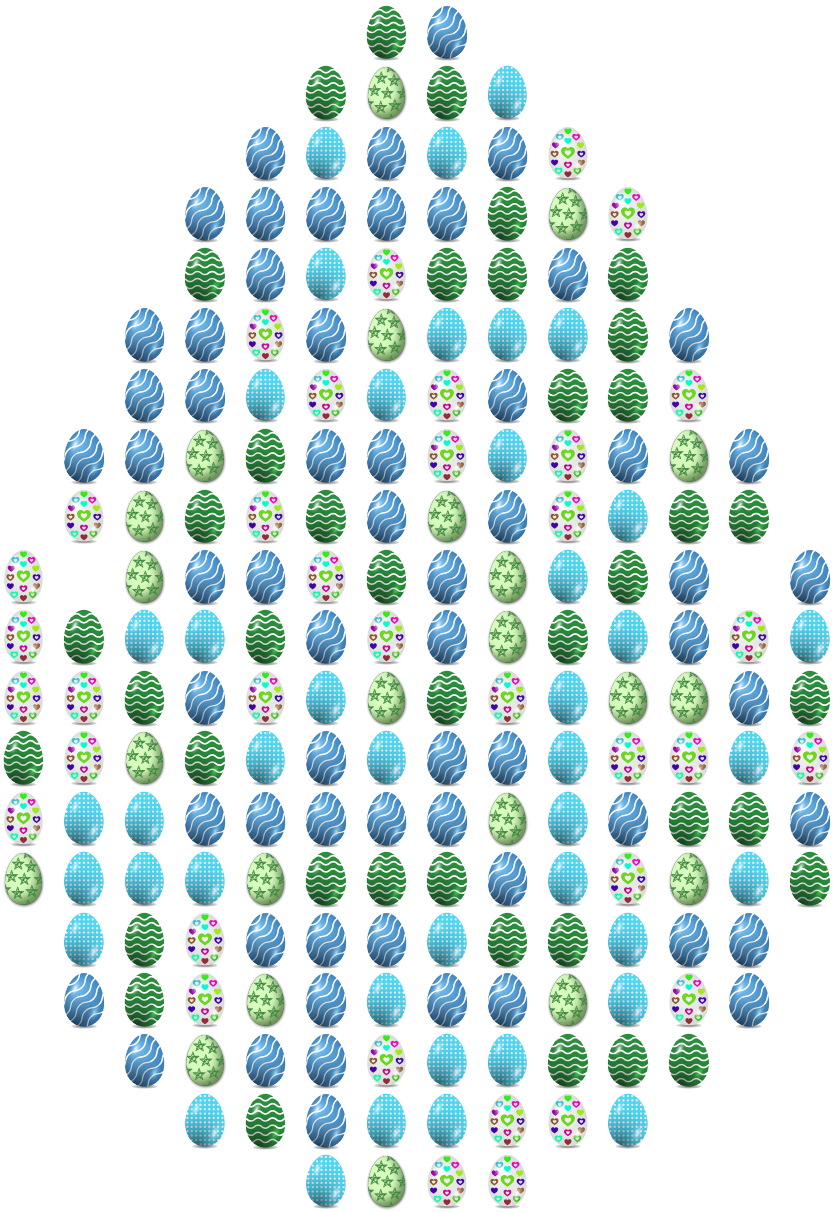

Déterminez la fréquence, la fréquence relative et le pourcentage (à une décimale près) de chaque élément.

Article	Fréquence	Fréquence relative	Pourcentage
	22	$22/200 = 11/100$	11%
	40	$40/200 = 1/5$	20%
	61	$61/200$	30.5%
	42	$42/200 = 21/100$	21%
	35	$35/200 = 7/40$	17.5%

Joyeuses Pâques de MathsLibres.com !