Fréquences des œufs de Pâques (B)

Nom: _____ Date: _____ Note: _____

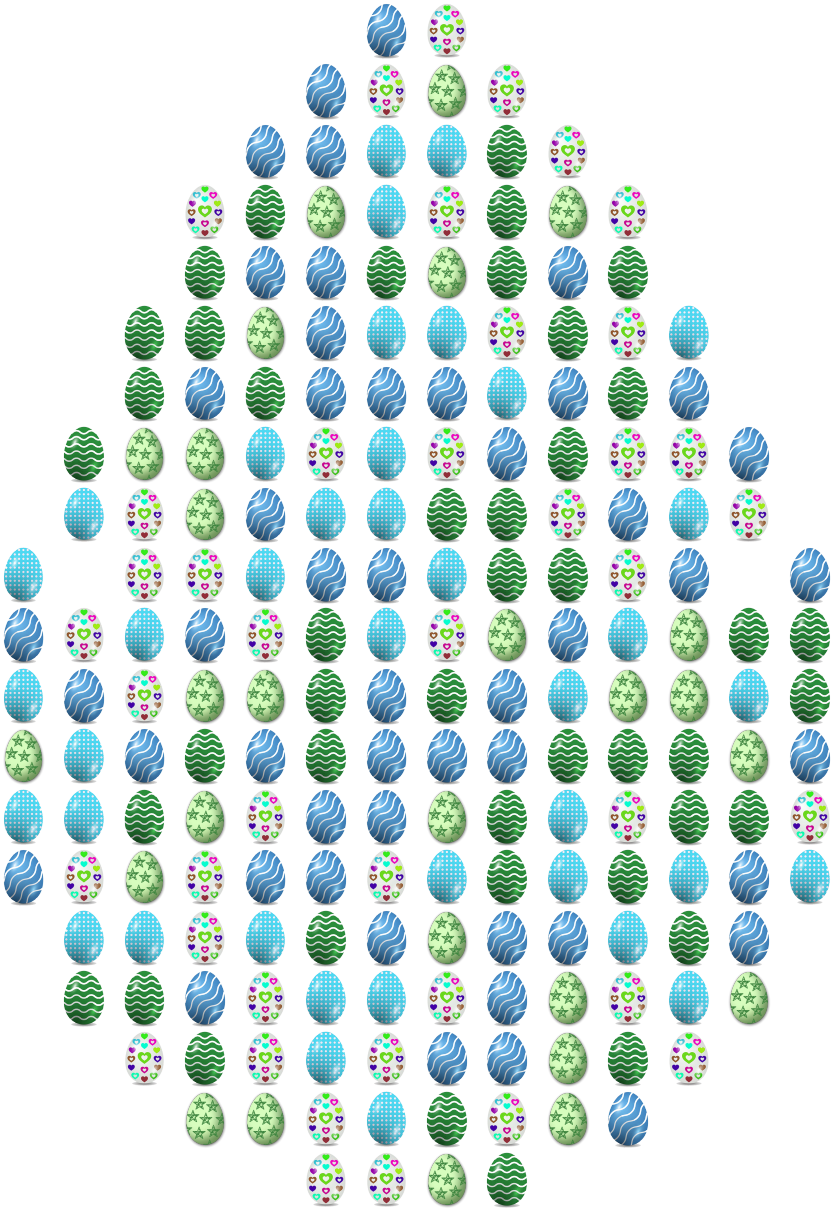

Déterminez la fréquence, la fréquence relative et le pourcentage (à une décimale près) de chaque élément.

Article	Fréquence	Fréquence relative	Pourcentage

Joyeuses Pâques de MathsLibres.com !

Fréquences des œufs de Pâques (B) Réponses

Nom: _____ Date: _____ Note: _____

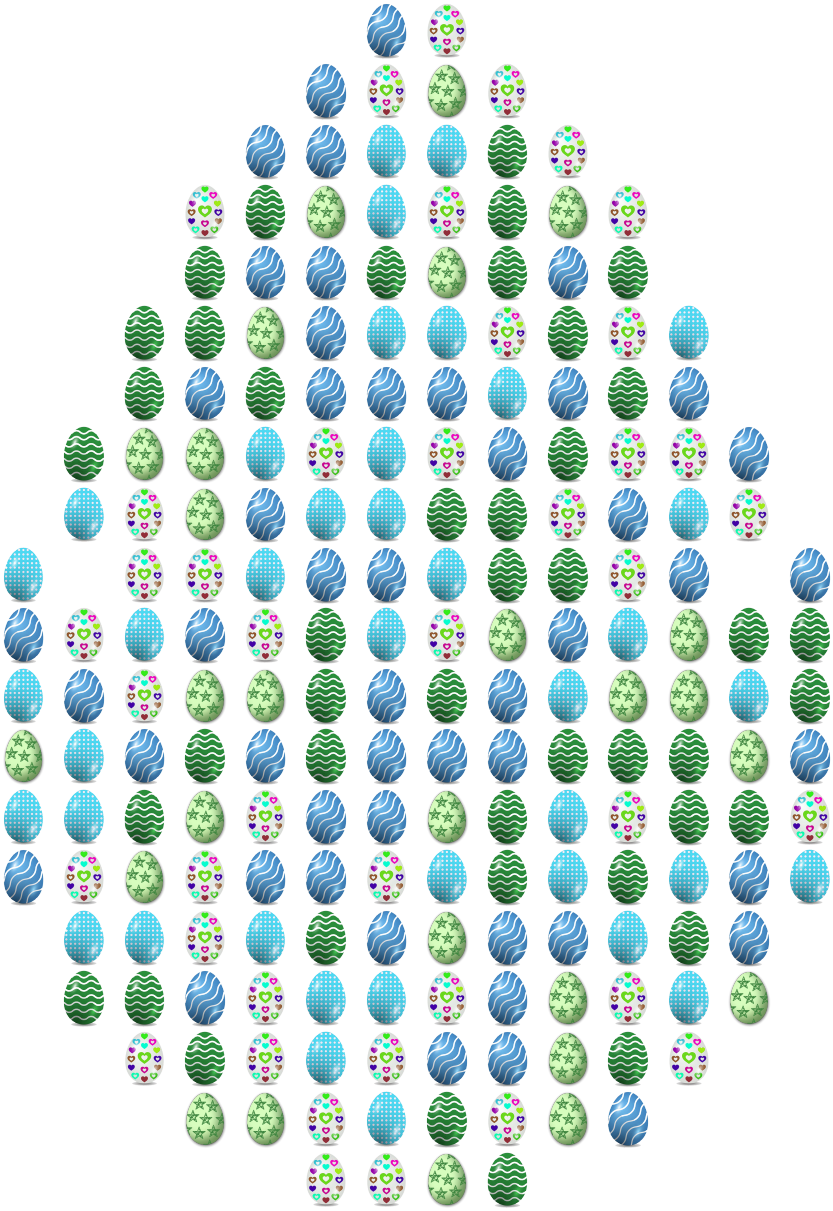

Déterminez la fréquence, la fréquence relative et le pourcentage (à une décimale près) de chaque élément.

Article	Fréquence	Fréquence relative	Pourcentage
	27	$^{27}/_{200}$	13.5%
	44	$^{44}/_{200} = {}^{11}/_{50}$	22%
	49	$^{49}/_{200}$	24.5%
	39	$^{39}/_{200}$	19.5%
	41	$^{41}/_{200}$	20.5%

Joyeuses Pâques de MathsLibres.com !