Regroupement en Blocs de Base Dix (G)

Nom: _____ Date: _____

Quel est le nombre indiqué dans chaque bloc de base dix?

1.

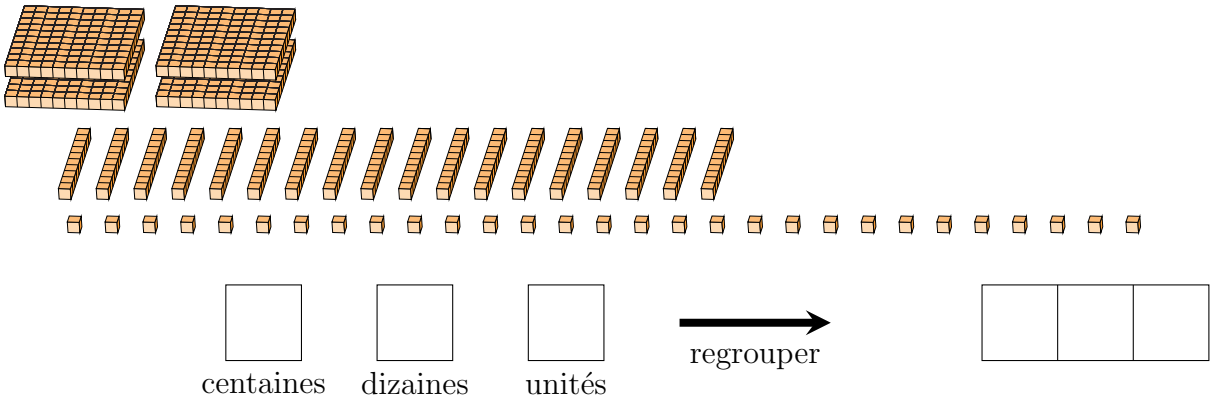

2.

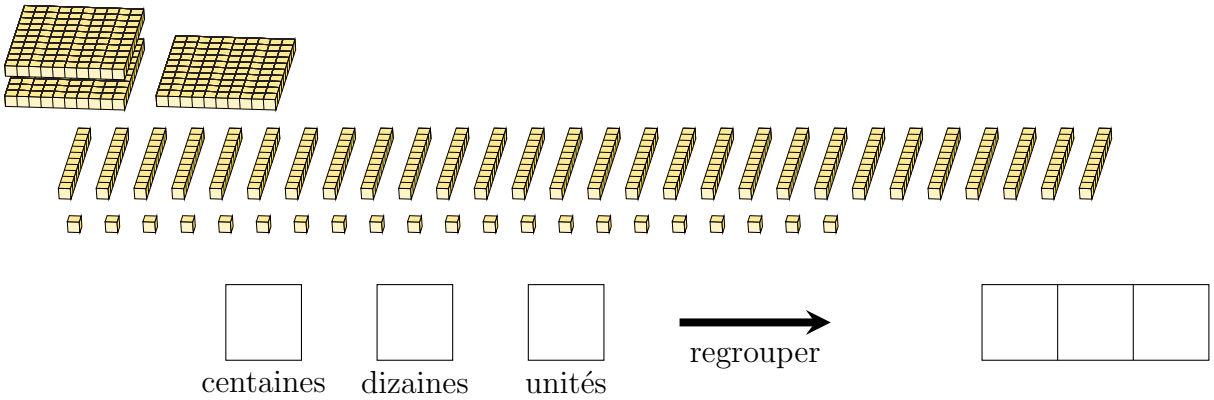

Regroupement en Blocs de Base Dix (G) Réponses

Nom: _____ Date: _____

Quel est le nombre indiqué dans chaque bloc de base dix?

1.

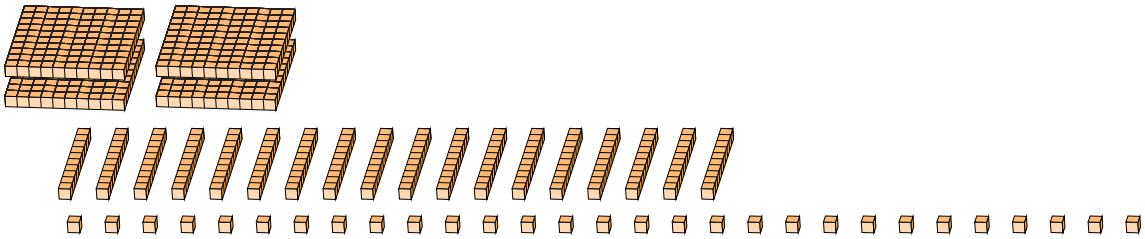

4	18	29	→ regrouper	6	0	9
centaines	dizaines	unités				

2.

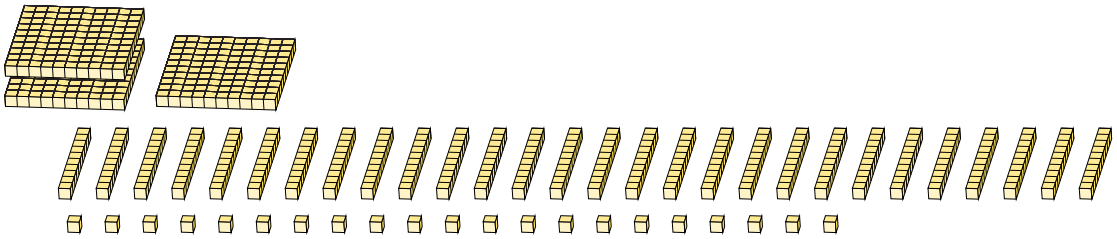

3	28	21	→ regrouper	6	0	1
centaines	dizaines	unités				